Recurso 6: Observando con el Microscopio

NOMBRE DE LA MUESTRA:

1. Trata de dibujar la muestra

Al menor aumento

Al mayor aumento

2. Explica brevemente la observación

OBSERVANDO CON EL MICROSCOPIO

NOMBRE DE LA MUESTRA:

1. Trata de dibujar la muestra

Al menor aumento

Al mayor aumento

2. Explica brevemente la observación

https://commons.wikimedia.org/wiki/File:EL_MICROSCOPIO.png

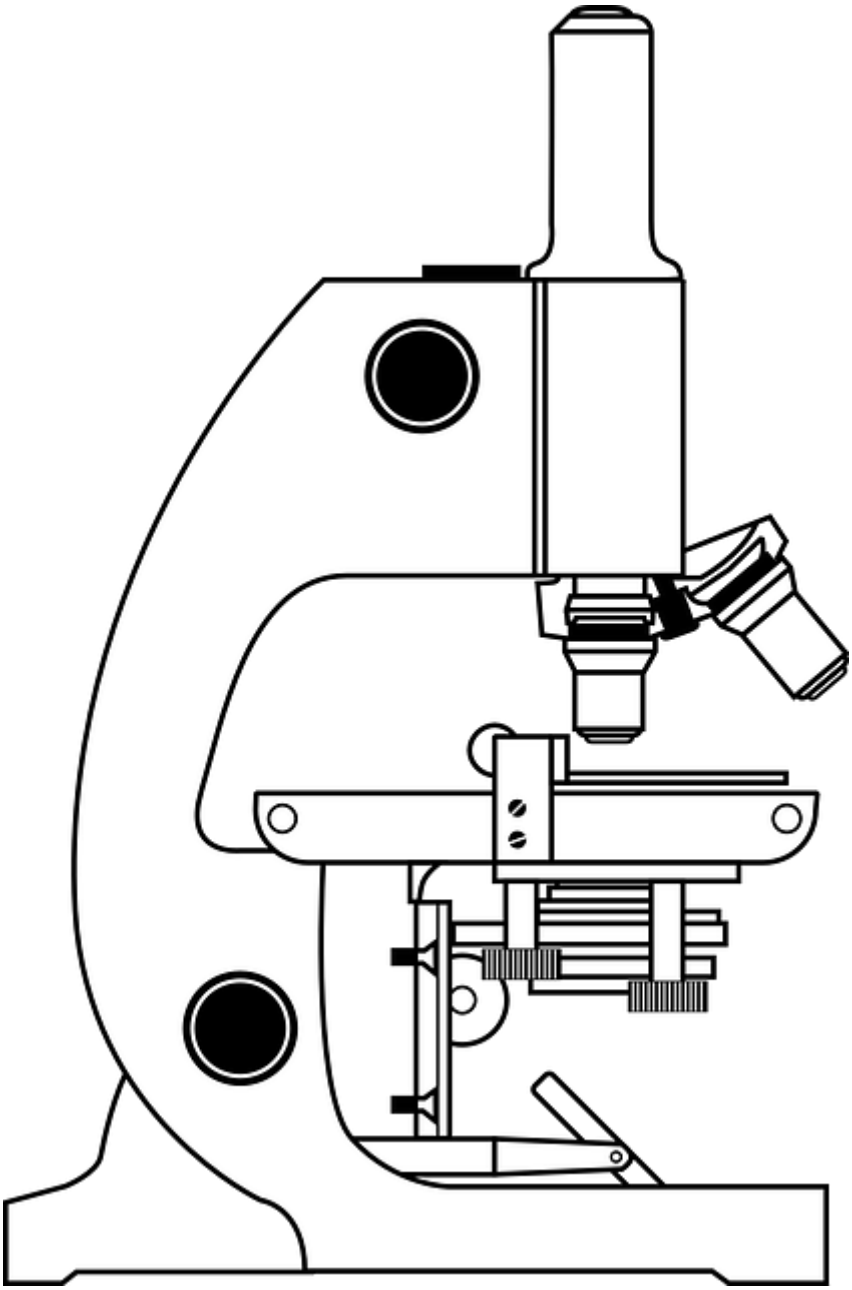